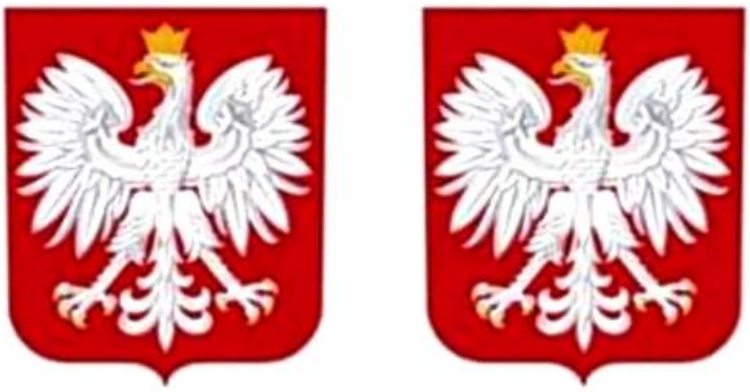

Policz elementy i wskaż ich liczbę zaznaczając odpowiednią liczbę obok zbioru.

1

2

3

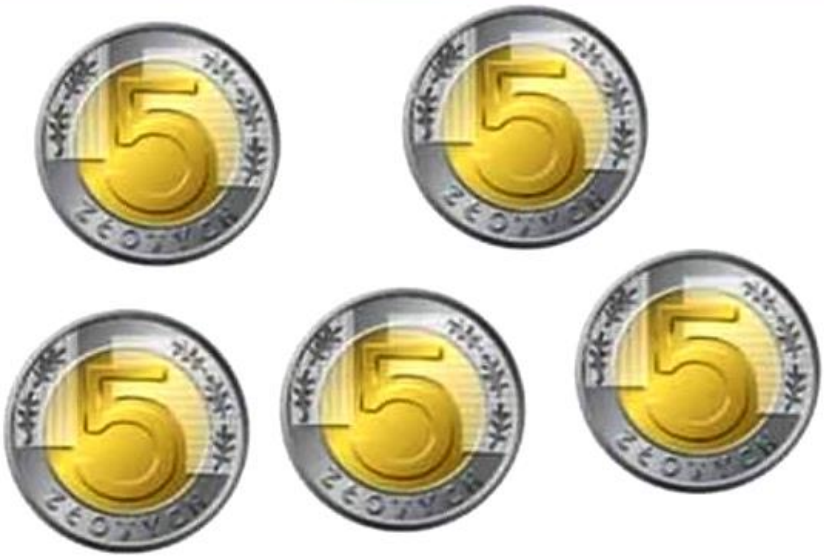

3

4

5

Policz elementy i wskaż ich liczbę zaznaczając odpowiednią liczbę obok zbioru.

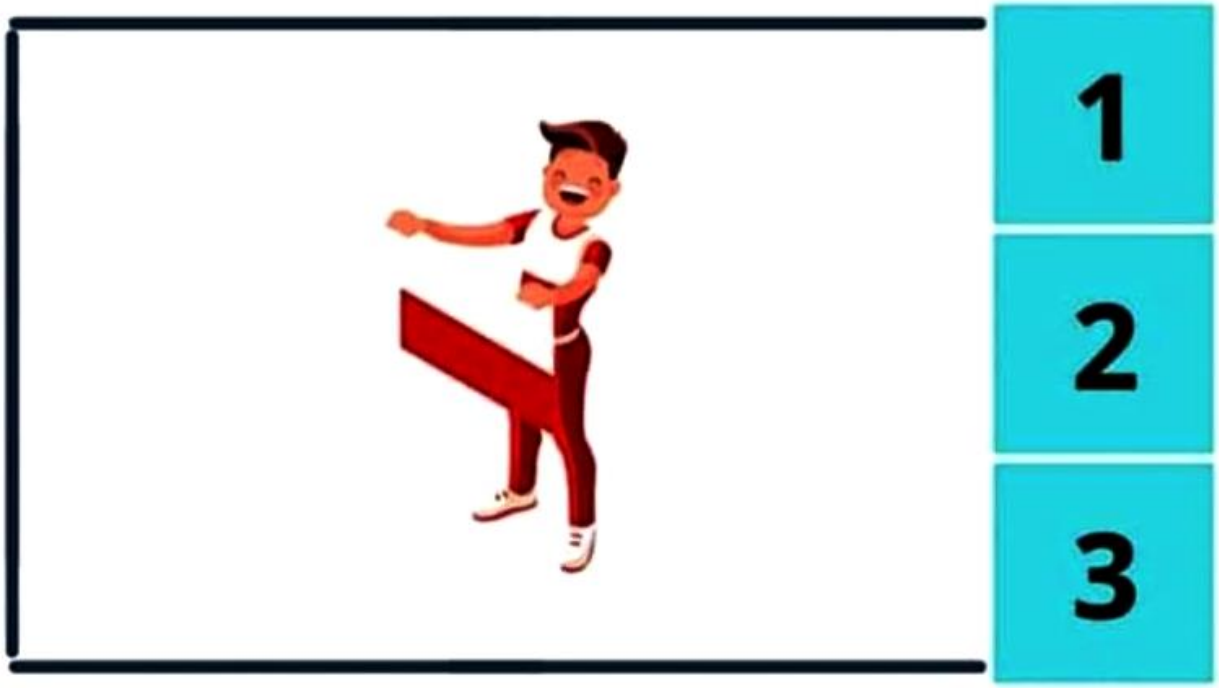

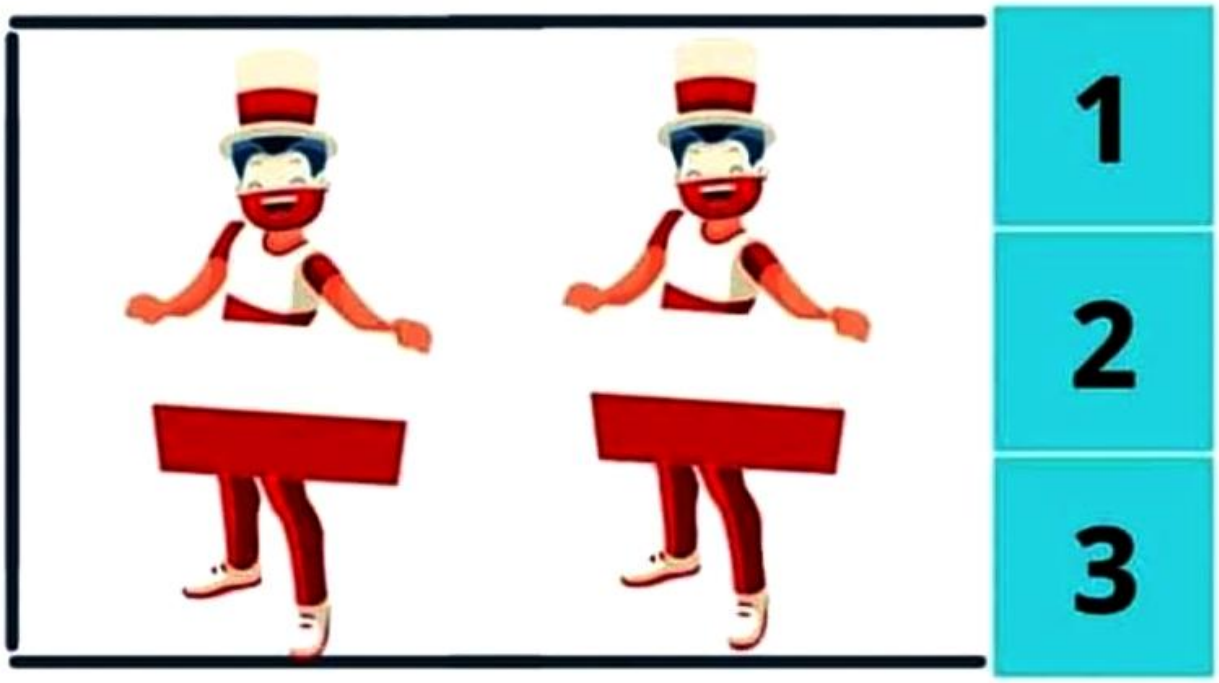

Policz elementy i wskaż ich liczbę zaznaczając odpowiednią liczbę obok zbioru.

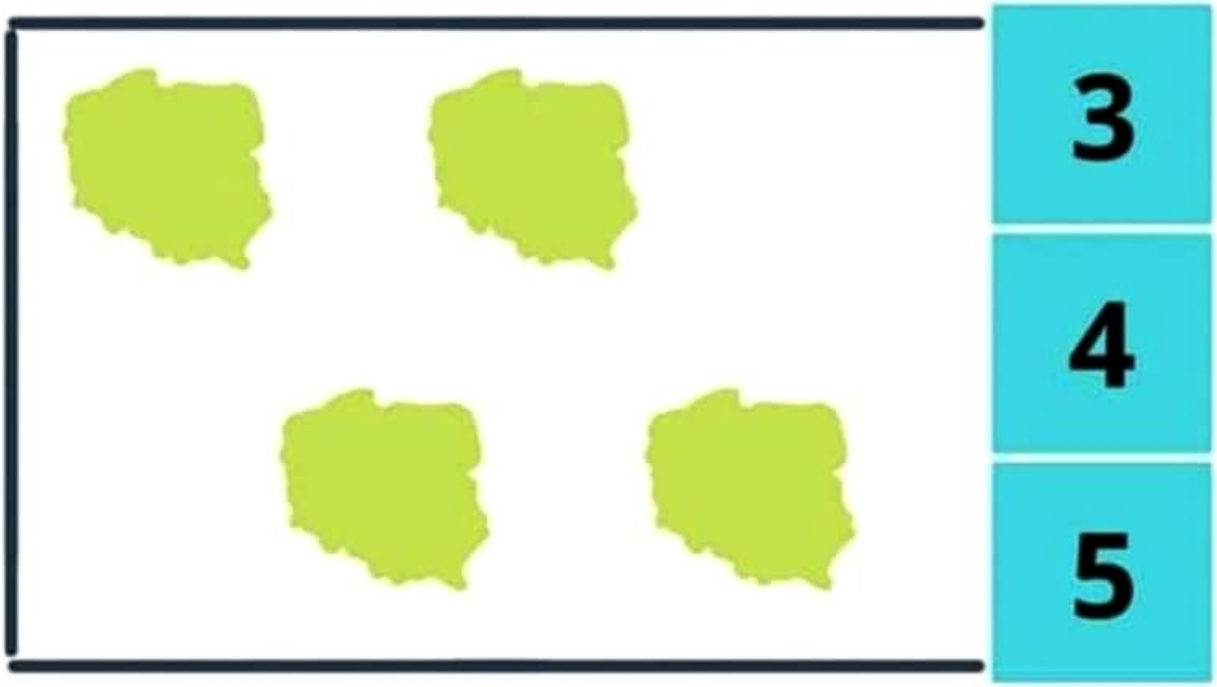

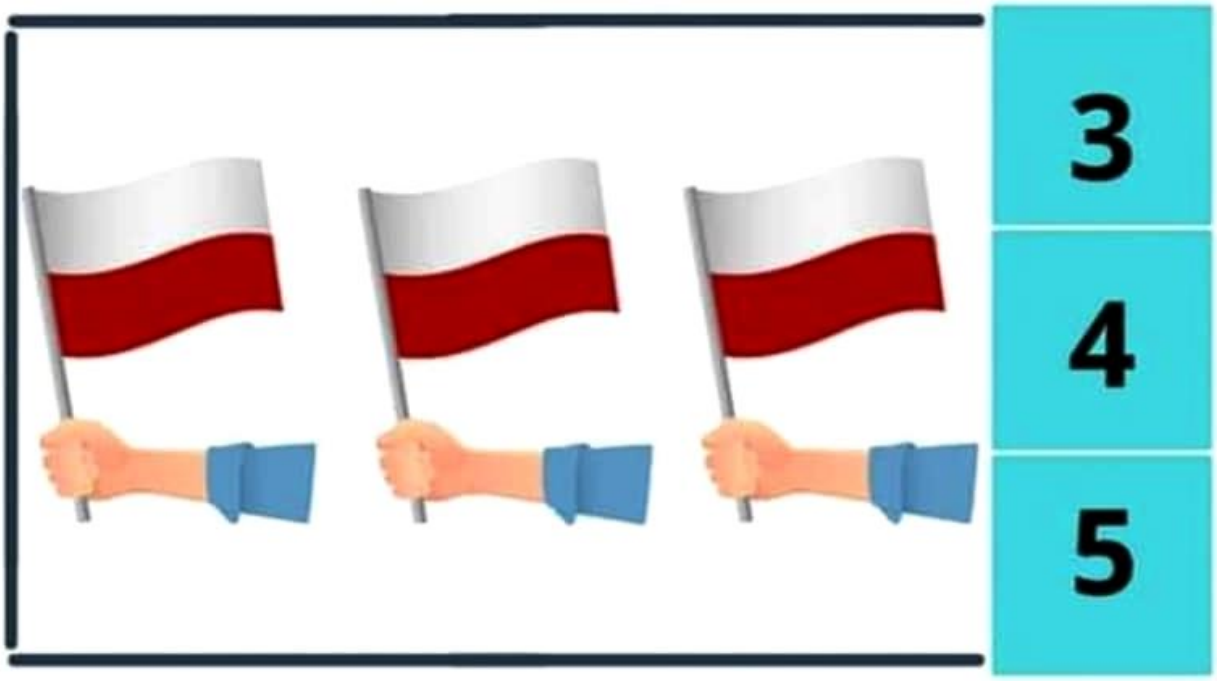